学習日　　月　　日

24 合同な図形（4）　→23へ

年　組　番 名前

練習１　下の図の中にある辺の長さや角の大きさを使って、合同な四角形をかきましょう。

①

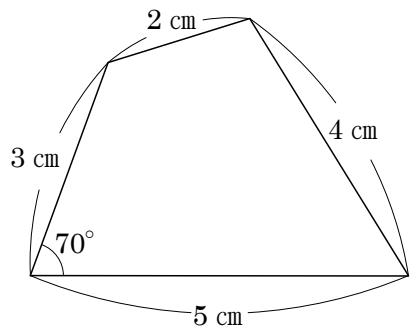

②

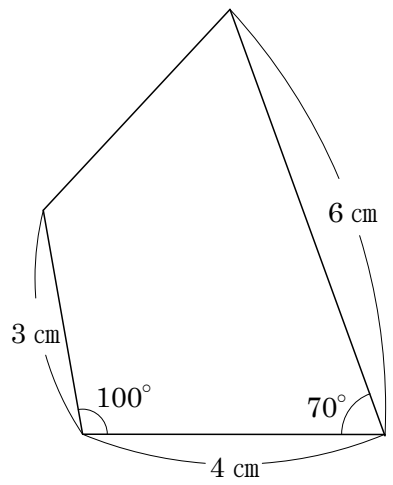

③

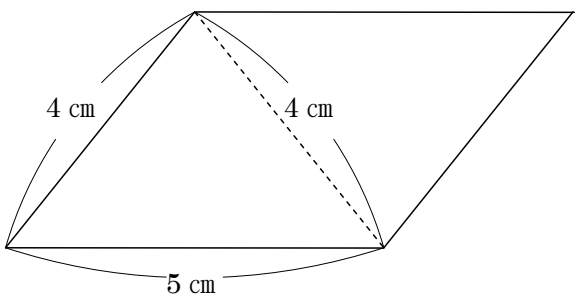

平行四辺形