学習日　　月　　日

30 円の直径と円周（3）　→29へ

年　　組　　番 名前

練習１　①～⑤の図形のまわりの長さ（太い線の長さ）を求めましょう。

①

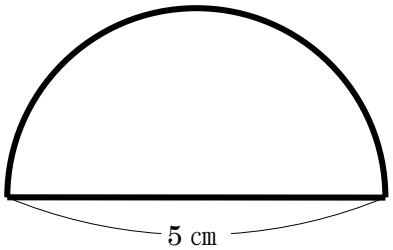

式

答え

②

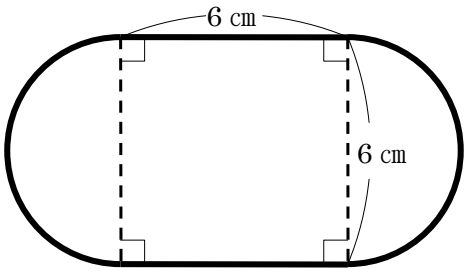

式

答え

③

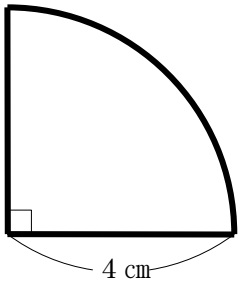

式

答え

④

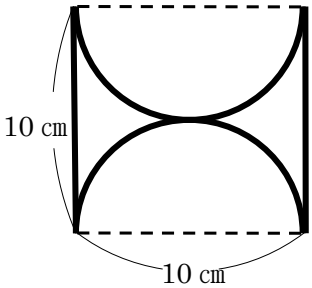

式

答え

⑤

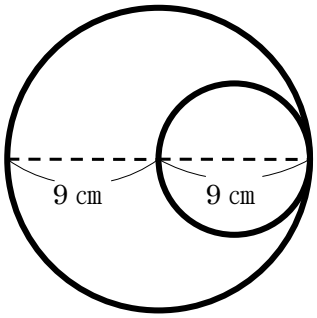

式

答え